Evaluación diagnóstica

Nombre: _____ Paralelo:_____ Fecha: _____

1.

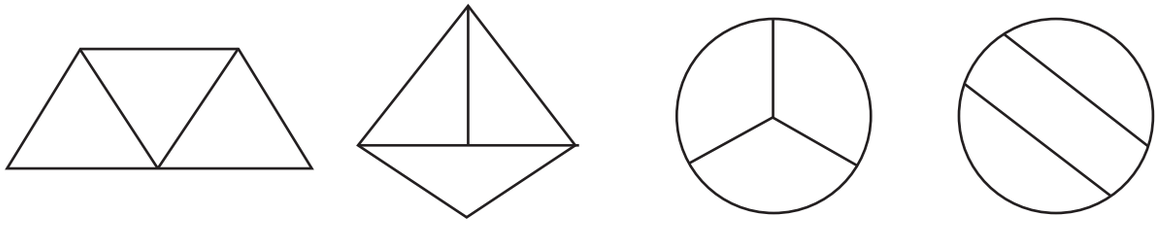

Colorea las figuras que estén divididas en partes iguales.

2. **Dibuja** cuadrados y rectángulos. Luego, **divídelos** en partes iguales.

3. **Lee** y **colorea**.

a)

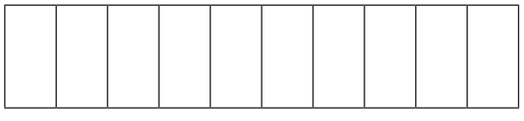

Colorea tres partes del rectángulo

b)

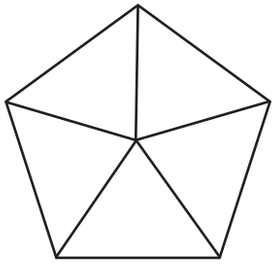

Colorea dos partes del pentágono

c)

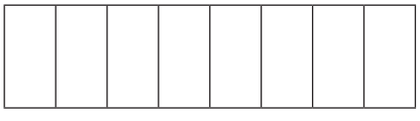

Colorea cinco partes del rectángulo.

d)

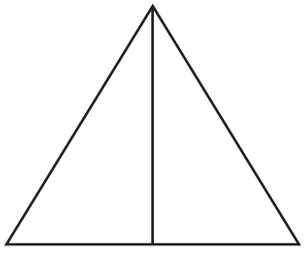

Colorea una parte del triángulo